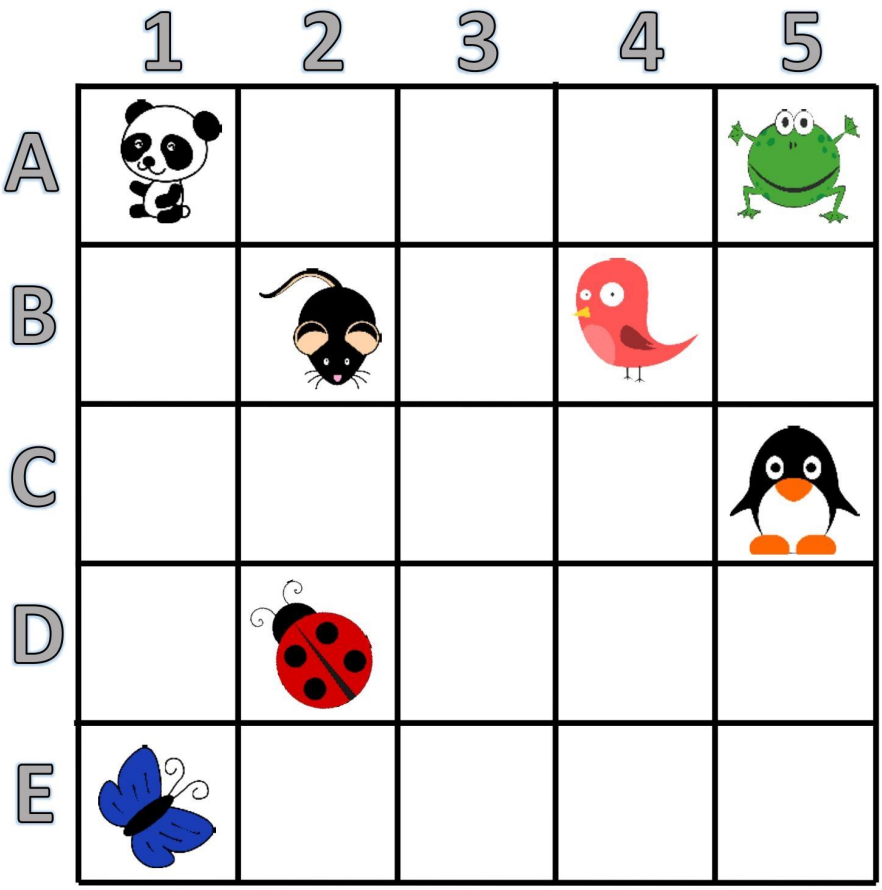

Czy to prawda?

Pingwin jest na polu C5. Tak/Nie

Mysz jest na polu B1. Tak/Nie

Ptak jest na polu B4. Tak/Nie

Motyl jest na polu D3. Tak/Nie

Żaba jest na polu A2. Tak/Nie

Biedronka jest na polu E5. Tak/Nie

Panda jest na polu A1. Tak/Nie

~~Nauczycielskie zacisze~~

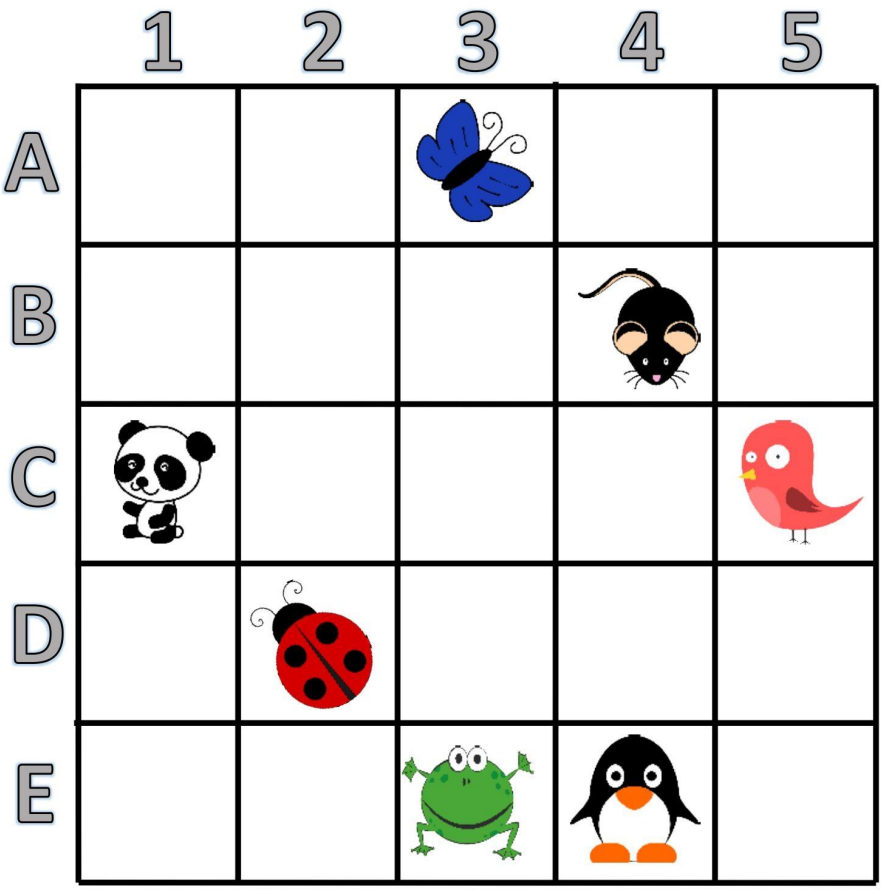

Czy to prawda?

Pingwin jest na polu C3. Tak/Nie

Mysz jest na polu D1. Tak/Nie

Ptak jest na polu B4. Tak/Nie

Motyl jest na polu A3. Tak/Nie

Żaba jest na polu E4. Tak/Nie

Biedronka jest na polu E5. Tak/Nie

Panda jest na polu A1. Tak/Nie

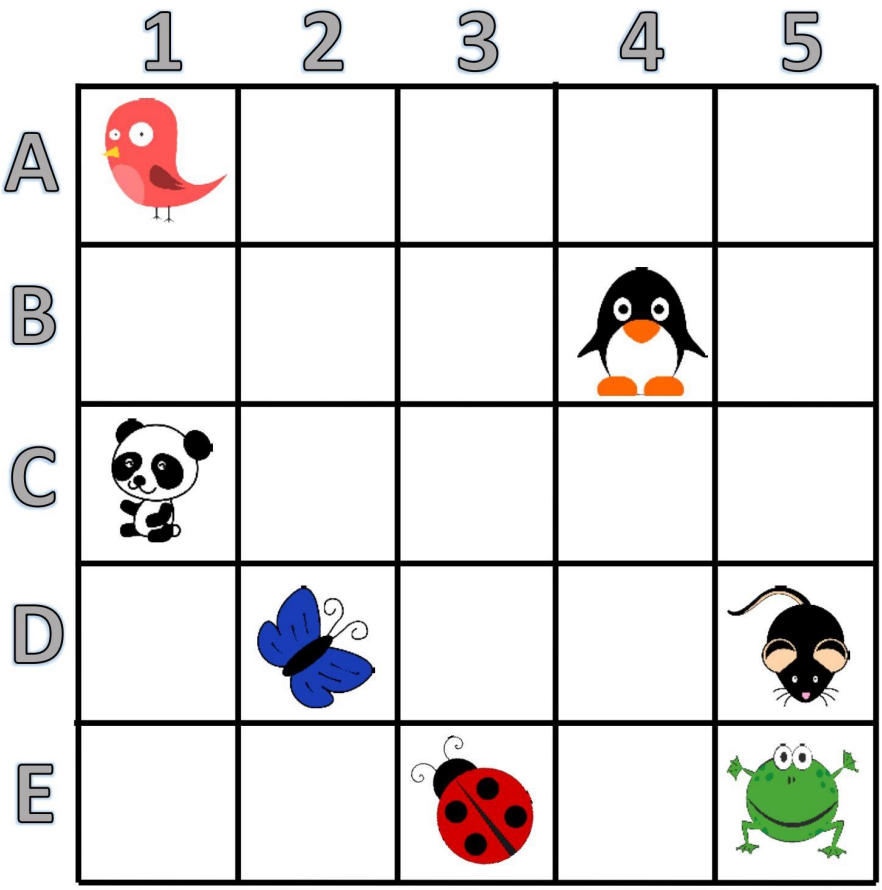

Na jakim polu znajduje się:

pingwin

mysz

ptak

motyl

żaba

biedronka

panda

~~Nauczycielskie zacisze~~

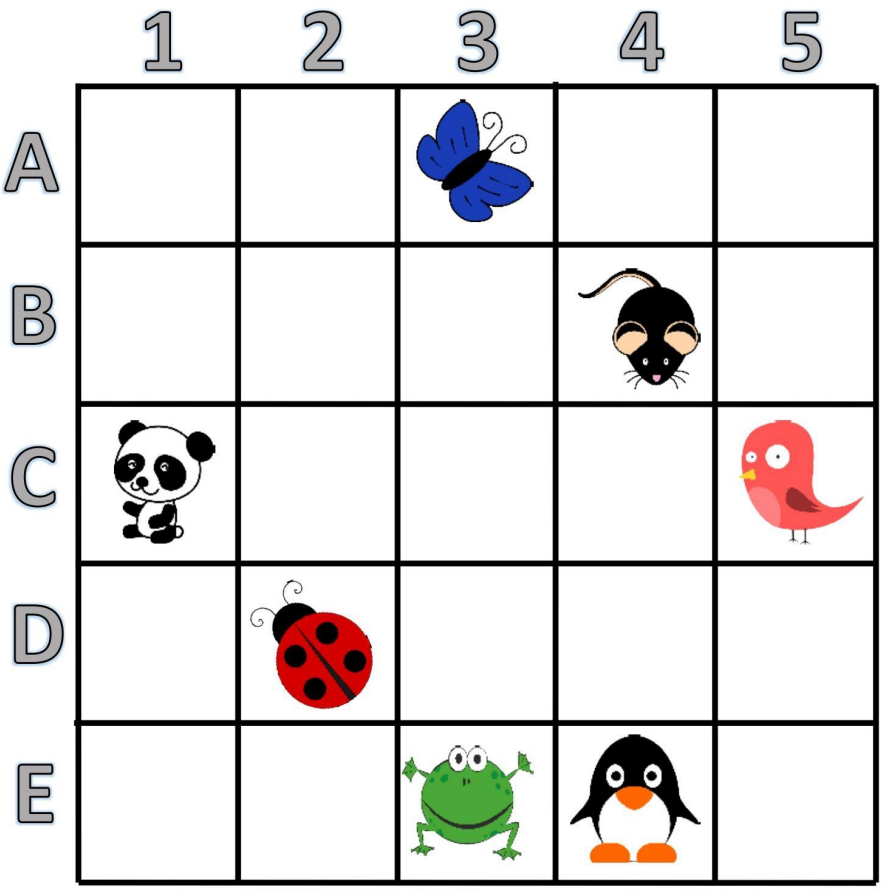

Na jakim polu znajduje się:

pingwin

mysz

ptak

motyl

żaba

biedronka

panda

~~Nauczycielskie zacisze~~

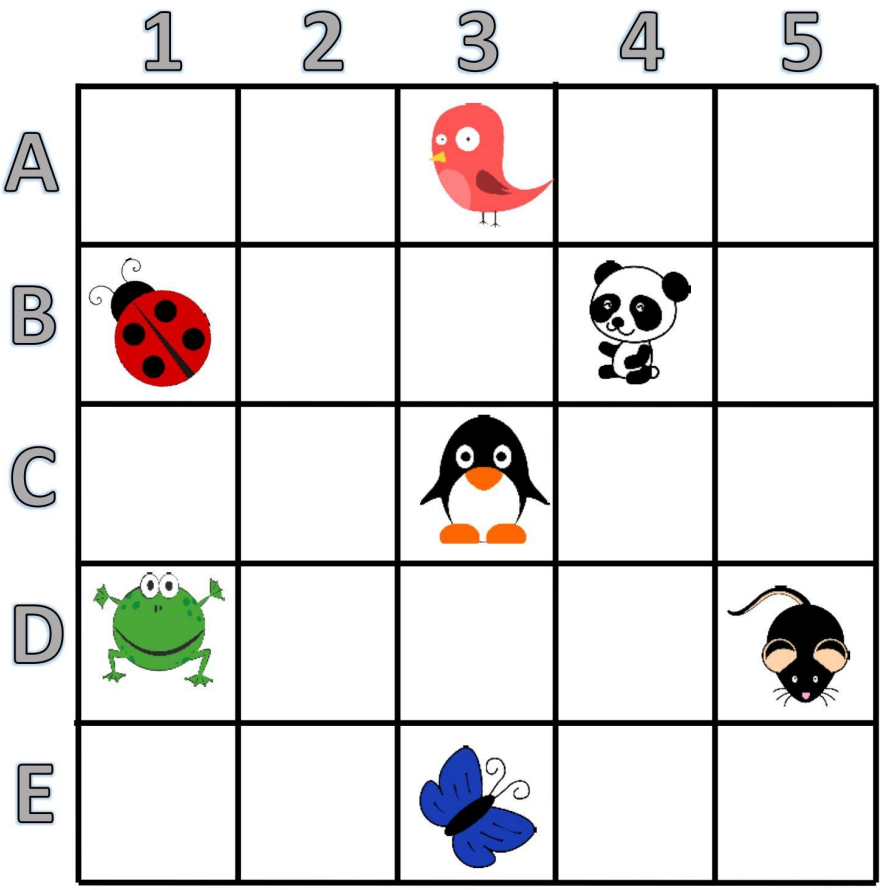

Na jakim polu znajduje się:

pingwin

mysz

ptak

motyl

żaba

biedronka

panda

~~Nauczycielskie zacisze~~