Jaką liczbę wskazuje komputer?

Odczytaj kod, a następnie rysując podaną ilość figur rozszyfruj jaką liczbę pokazał komputer.
Powodzenia! ☺

PRZYKŁAD:

KOD:

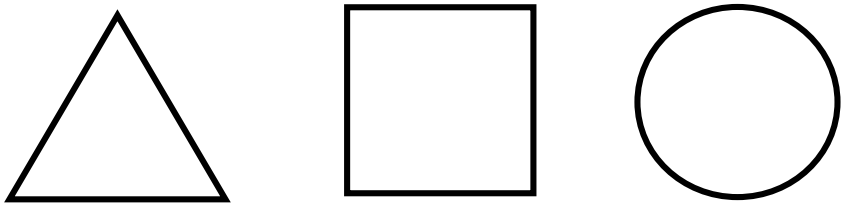

1 2 3

Rozwiązanie:

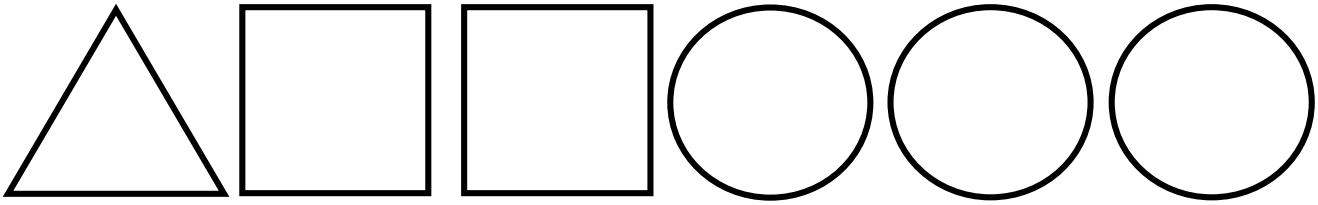

Komputer wskazał cyfrę: 6

Teraz Twoja kolej!

1. KOD:

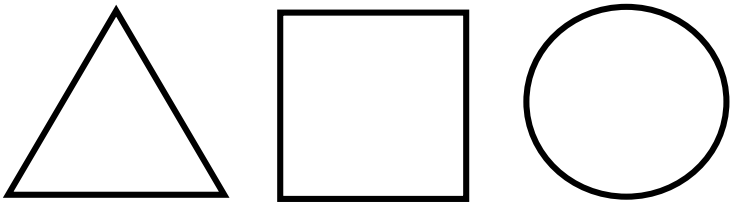

3 4 2

Rozwiązanie:

Komputer wskazał liczbę: ……

2. KOD:

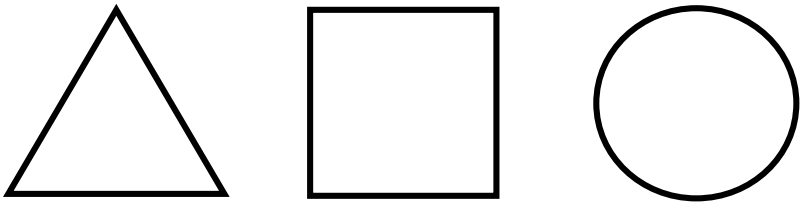

4 1 5

Rozwiązanie:

Komputer wskazał liczbę: ……..

3. KOD:

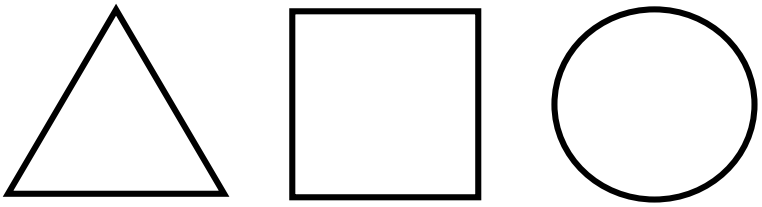

2 1 6

Rozwiązanie:

Komputer wskazał liczbę:……